# KĄTY

**1.**

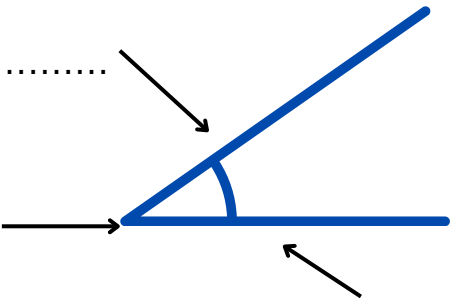

**Podpisz elementy budowy kąta.**

..... .....

.....

**2. Uzupełnij zdania.**

..... kąta to półproste, a ..... kąta to ich wspólny początek.

**3. Podpisz odpowiednią nazwą rysunki kątów.**

1

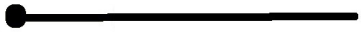

.....

2

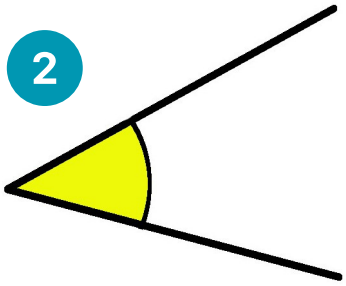

.....

3

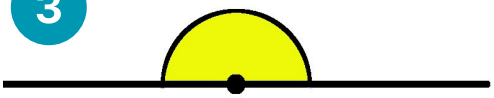

.....

4

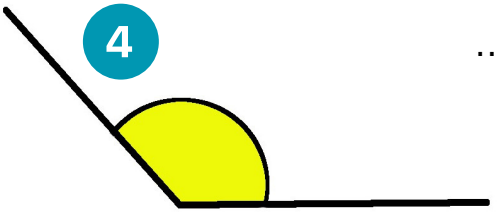

.....

5

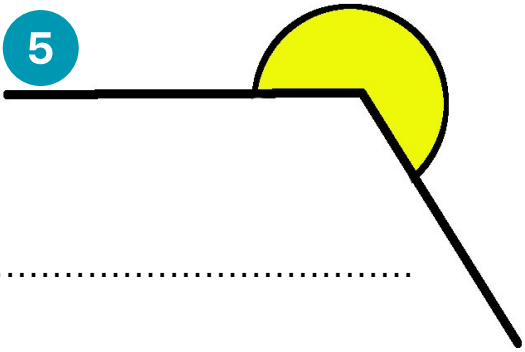

.....

6

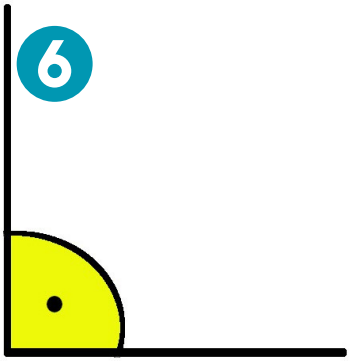

.....

7

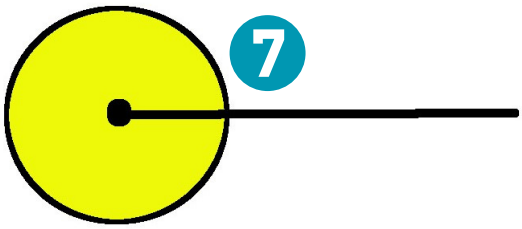

.....

# Rozwiązanie KĄTY

**1.**

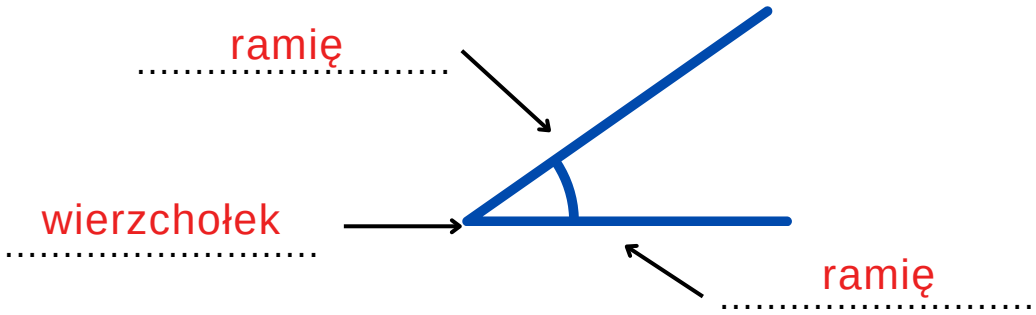

**Podpisz elementy budowy kąta.**

**2. Uzupełnij zdania.**

Ramiona kąta to półproste, a wierzchołek kąta to ich wspólny początek.

**3. Podpisz odpowiednią nazwą rysunki kątów.**

1

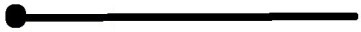

kąt zerowy

2

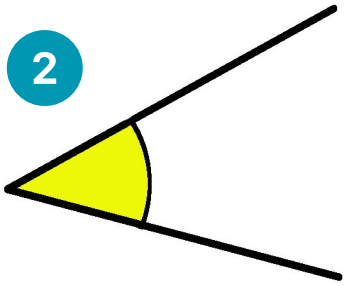

kąt ostry

3

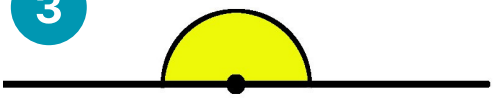

kąt półpełny

4

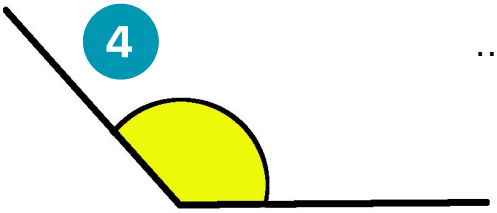

kąt rozwarty

5

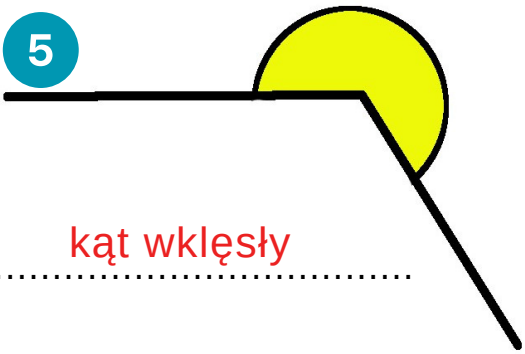

kąt wklęsły

6

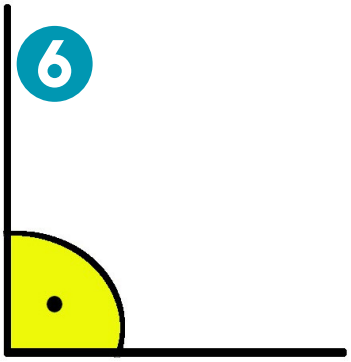

kąt prosty

7

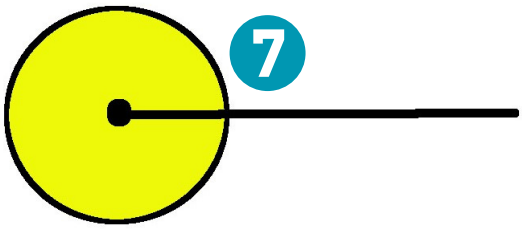

kąt pełny